2010年5月30日安徽省公务员考试

《行政职业能力测验》真题

说　明

一、此项测验分为五个部分，共140题，总时限120分钟，满分100分。各部分不单独计时，但都给出参考时限，供答题时合理分配时间。

二、此项测验科目代码为“1”。请按照要求在答题卡上填写好自己的姓名，涂写好准考证号、科目代码。

三、必须在答题卡上答题，在题本上答题，一律无效。

严禁折叠答题卡！

第一部分　数量关系

（共20题，参考时限20分钟）

一、数字推理：共5题。给你一个数列，但其中缺少一项，要求你仔细观察数列的排列规律，然后从四个选项中选出你认为最合理的一项，来填补空缺项。

1．1，2，3，6，12，24，（　　）

A．48

B．45

C．36

D．32

2．1，9，25，49，121，（　　）

A．144

B．154

C．169

D．177

3．56，114，230，462，（　　）

A．916

B．918

C．924

D．926

4.1，4，8，12，15，20，22，（　　）

A.28

B.25

C.30

D.26

5.0.2，0.23，0.234，（　　）

A.0.0234

B.0.1234

C. 0.2345

D. 0.2341

二、数学运算：共 10 题。你可以在草稿纸上运算。如果你不能快速巧妙的计算。可以跳过不做。待你有时间再返回来做。

6. 2009×20082008－2008×20092009＝？

A. 0

B. 1

C. 2

D. 3

7. 一个正方形队列，如果减少一行和一列会减少 19 人，那么原队列有几个人？

A. 81

B. 100

C. 121

D. 144

8. 下表是“人人乐”超市某日早上开始营业 8 分钟内对客户进出超市情况的记录，其中正数表示进入，负数表示走出，则 8 分钟内光顾该超市的顾客有（　　）位？

时间 / 分	1	2	3	4	5	6	7	8
人数	+6	-3	+2	-1	+5	-4	+3	-2

A. 13

B. 14

C. 15

D. 16

9. 有一本书，若小静第一天读了 12.5%，第二天读了 37.5%，第二天比第一天多读了 32 页，则这本书共多少页？

A. 98

B. 108

C. 118

D. 128

10. 在一条公路的两边植树，每隔 3 米种一棵树，从公路的东头种到西头还剩 5 棵树苗，如果改为每隔 2.5 米种 1 棵，则缺树苗 115 棵，问这条公路长多少米？

A. 700

B. 800

C. 900

D. 600

11. 给长方形的长增加 2，宽增加 5，恰好可以得到一个面积为 100 的正方形，则原长方形的周长是（）。

A. 13

B.26
C.40
D.46

12.在一条线段中间另有 6 个点，则这 8 个点可以构成多少条线段？
A.15
B.21
C.28
D.36

13.一根竹笋从发芽到长大，如果每天长一倍，经过 10 天长到 40 分米，那么长到 2.5 分米时，要经过多少天？
A.6
B.8
C.4
D.12

14.某班数学测试，全班平均 91 分，其中男生平均 88 分，女生平均 93 分，则女生人数是男生人数的多少倍？
A.0.5
B.1
C.1.5
D.2

15.某商店规定每 4 个空啤酒瓶可以换 1 瓶啤酒，小明家买了 24 瓶啤酒，他家最多能喝多少瓶啤酒？
A.30
B.31
C.32
D.33

16.一项工程，工作效率提高四分之一，完成这项工程的时间将由原来的十小时缩短到几小时？
A.4
B.8
C.12
D.16

17.火树银花楼七层，层层红灯倍增加，共有红灯 381，试问四层几红灯？
A.24
B.28
C.36
D.37

18.甲、乙、丙、丁四人比赛乒乓球，规定每两人之间均要赛 1 场，结果结果甲胜了丁，甲、乙、丙三人胜的场数相同，那么丁胜了多少场？
A.3

B. 1
C. 0
D. 2

19. 一个两位数，十位上的数字是个位上的数字的 2 / 3，把十位与个位的数字调换后，新数比原数大 18，则原来这个两位数的两个数字之和是（　　）。
A. 12
B. 10
C. 8
D. 21

20. 某个月有五个星期六，已知这五个日期之和为 85，则这个月中最后一个星期六是多少号？
A. 10
B. 17
C. 24
D. 31

第二部分　言语理解与表达

（共 40 题，参考时限 35 分钟）

本部分包括表达与理解两方面的内容。请根据题目要求，在四个选项中选出一个最恰当的答案。

21．下列句子中，有歧义的一句是：
A．这个合理化建议一经采纳，大大激发了全体员工献计献策的积极性。
B．部队是个大熔炉，三年里，我进步很大，因为首长对自己的要求十分严格。
C．他事先没作充分准备，遇到这样的意外情况就显得不知所措。
D．古人尚且能闻过则喜，今天有些人却常常讳疾忌医，这实在不应该。

22．下面的句子中，划线的成语使用有误的是：
A．看到非洲草原上角马迁徙的场景，你一定会震撼不已——绵延几公里的角马群如黑色的洪流，一泻千里，蔚为壮观。
B．年关临近，本是商品销售的最佳良机，受次贷危机的影响和欧元的持续走低，今年意大利的市场显得十分萧条，60%的华人企业裹足不前。
C．人类向自然毫无节制的索取，造成环境严重污染、资源日益匮乏，这种行为无异于作茧自缚。
D．我和汪剑做了四年的室友，对他的经历、性格、爱好都了如指掌，我相信他绝不会出卖朋友。

23．下列各句中，没有语病的是：
A．通过考察美国几所中学，使这些中国校长们的教育教学理念悄然地发生着变化。
B．机关考勤制度改革后，“一杯茶，一支烟，一张报纸看半天”的现象不见了，全勤的人数骤然增多，出勤率较前三个月有很大增加。
C．这个峡谷至今仍是个谜，听老人们说，那里从来就没有人能进去过，进去的人从来就没有能活着回来的。
D．市井百姓的生活变化实实在在。他们的欲求原本就简单，只是盼望着生活就这样一步一个脚印地往前走。然而，这看似简单、实则难得的进步，离不开中国稳扎稳打的“内功修炼”。

24.《梦溪笔谈》无疑代表了宋代地理观察的最高水平，但该书并不算一部地理著作，宋代地理观察的结果

更集中地表现在游记中。

问《梦溪笔谈》是游记吗？

A. 是

B. 不是

C. 其中一部分是

D. 目前还有争议

25. 过去几十年，中国社会淡化了民族民俗。随着人们生活富裕，需要用一个个节日掀起娱乐高潮，这时发现我们的传统节日“贫乏”，难以满足人们的精神文化需求，于是，那些富于人情味的洋节便顺理成章地钻入了中国人的生活。

这段话对洋节进入中国人生活的态度是：

A. 理解

B. 赞成

C. 反对

D. 无所谓

26. 世界经济论坛年会 2 月 1 日在瑞士达沃斯落下帷幕，出席的经济专家们普遍认为，全球经济下滑尚未触底。

这句话告诉我们，出席世界经济论坛年会的经济专家：

A. 认为全球经济出现了下滑

B. 认为全球经济仍有继续下滑的趋势

C. 对全球经济下滑问题达成了共识

D. 对全球经济下滑的研究没有尽头

27. 周总理在欢迎基辛格二次访华的宴会上说，“（中美关系的恢复）要归功于毛主席和尼克松总统。当然，一定也要有一个人做先导，这个先导就是基辛格博士。”

这说明：

A. 基辛格访华标志着中美关系走向正常化

B. 基辛格对促进中美关系改善起到了决定性的作用

C. 毛主席和尼克松总统是中美关系改善的推动者

D. 基辛格为中美关系的改善奠定了基础

28. 南太平洋上的岛国 A 国，空气清新，环境优美，每人每年享受政府发放的 3.5 万美元的零用钱，人们无需工作，但是，无法想象的是，生活在这里的人们，患高血压、心脏病、脑中风的比率居世界之最，有 37%的人患糖尿病，为全球最高，全国只有 1.3%的人活到 60 岁，是人均寿命最短的国家。

这段文字主要表达的是：

A. 富足的代价

B. 生于忧患，死于安乐

C. 安逸是我们生命的杀手

D. 养尊处优，舒适安逸的 A 国人

29. 1923 年，国语统一筹备会决定采用北京语音标准，在全国推行。语言不只是交流工具，而且是文化载体。方言的萎缩即是一方文化的褪色。保持方言、民族语言与共通语的并存有利于保持文化的多样性，在推广普通话的同时也应让方言有一定的表达空间。而且方言不但应用于一方土地，还能丰富共通语的色彩，如粤语的打的、

买单、高企与烂尾楼等词语已经进入共通语语汇，并且有所发展。

这段文字的主旨是：

A.提倡双语有利于保持传统文化与地方文化特色

B.共通语认同有利于提高全民族文化水平与科技发展水平

C.提倡双语、方言、民族语言与共通语并存

D.任何一种共通语都是以某种方言为基础的

30.我们如果把人生比作几何图形中的一个圆，在一个已经画好的圆上，你要找到起点在哪，终点在哪，固然是很困难的，但你要找出半径有多长，则是比较容易的。圆有半径，人生也有半径，生命的宽度、厚度及重度，就是由你的人生半径决定的。人生半径越大，你的生命的空间也就越大。

这段文字的意思主要是：

A.生活中年少者的价值远胜于年长者的并不少见

B.生命虽然是个充满变数的事物，但它也是可以度量的

C.不是有生命就有价值，也不是活得越久就越有价值

D.度量生命，首先应该度量你的所思所想、所言所行、所作所为

31.有一家农场主，为了方便拴牛，在庄园里的一棵榆树的树干上箍了一个铁圈，随着榆树的长大，铁圈慢慢地长进了树身里，榆树的表皮留下一通深深的伤痕。几年后，当地发生了榆树病，方圆几十里的榆树全部死亡，唯独那棵箍了铁圈、留下深深伤痕的榆树却存活下来。植物学家研究发现，它从锈蚀的铁圈里吸收了大量的铁，才对真菌产生了免疫力。

这段文字说明的道理是：

A.坚强的生命能把伤害变成财富和力量

B.生命在逆境中创造惊人的奇迹

C.伤痕有时会成为生命的一种养料

D.生命在伤害中更坚强，更充满活力和希望

32.年画作为民俗的一种具体表现形式，通过点、线、面、色等的巧妙组合，反映了民众的文化心理、审美观，在长期的生活实践中，民众的审美情趣以红为美，以大为美，以对称为美，以规范为美，都充分体现于年画艺术特色上。在农村，吉祥的含义包含于人们对美好生活的向往以及祝愿、期望、赞赏和歌颂的多种意思。

这段文字主要说的是：

A.年画传达着我国民间的美学形态

B.年画体现着民众的审美情趣

C.年画是人们在长期生活中形成的一种美好心愿

D.年画反映了民众的文化心理和审美情趣

33.大家知道，这次汶川地震，虽然危害很大，破坏性极强，造成的损失也十分惨重，但是，各种不利于抗震救灾，不利于社会稳定的谣传几乎没有。一个重要的原因，就在于政府信息的公开透明，真相走在了谣言的前面，谣言自然没有生存的土壤，没有传播的空间。

这段话主要支持了这样一个观点：

A.汶川地震破坏巨大的信息在社会上没有广泛传播

B.有关地震谣言的危害要远远大于地震本身的危害

C.我国政府对待汶川地震信息一事处理得非常及时

D.信息透明，公布及时，可防止谣言的产生及传播

34.30 年前日本遭遇能源危机，这个资源匮乏的岛国不是被动地应对——在油价高起时节制消耗，在油价低廉时又恢复消费的无度，而是把能源危机变成提高国家经济竞争力的“黄金时机”，举国上下厉行节能，政府打出一系列“政策环保”牌，使得该国的能源使用效率不断提升，成为全球楷模。现在，高油价不仅对日本经济的冲击有限，反而，之前未雨绸缪建立的低资源消耗发展模式，使得日本企业在高油价时代更具竞争优势，低油耗汽车等日本产品风靡全球。

可以推知，日本应对能源危机的主动策略是：

A.油价高起时节制消耗，油价低廉时恢复无度消费

B.改变能源使用方式，以非稀缺能源代替稀缺能源

C.调整经济增长发力点，改变过分依赖能源的缺点

D.改变消费观念，加强环保意识，提高能源利用率

35.曾几何时，网络被视为只言片语的集散地，道听途说的原产地，这些对网络的陈旧认识，正在随着网络的发展而逐步被抛弃。今天，我国网民的数量已超过 1.5 亿，因特网全面渗入到中国人的日常生活，网络文化产业正在赶上并超过传统文化产业的规模，网络文化变得日益丰富，网络理性的力量正在成为主流，对年轻一代的影响尤甚。那种忽视网络影响的观点，在信息技术日益发展的今天，是违背历史唯物论的。

可以推知，作者对网络的态度是：

A.肯定

B.否定

C.中立

D.不清楚

36.海南泓缘生物科技公司从日本引进先进技术，经自主研发生产出泓缘菌并掌握相关应用技术，在普通环境里，用普通的喂养饲料，加上泓缘菌及相关的微生物应用技术，生产出符合国家绿色食品标准的猪肉、鸡肉等产品，有效解决了传统养猪业中药物残留高、猪场环境污染、猪肉口感差、产品达不到出口要求 4 大问题。经农业部热带农产品质量监督检验测试中心检测，海南泓缘生物科技有限公司生产的猪肉、鸡肉等产品全部指标均达到国家绿色猪肉、禽肉质量标准。

这段话主要支持了这样一个观点，即海南泓缘生物科技公司：

A.注意国际合作，通过引进日本技术解决了很多的问题

B.研发出来绿色肉类，解决了长期困扰我们的几个问题

C.研发出的肉类，经权威部门检验，全部达到绿色标准

D.在绿色肉类自主研发技术上已经达到国际前沿的水平

37.炫耀的目的，都是希望在某个层次上获得成功，如某人确有钱财，确实美貌，确有文才，确有口才，那你就炫耀吧，用现在一个词儿：展示。你总能获得局部成功，但成本太大，别人在认可你的同时，也要剥夺你本来具有的一些别的美德，比如稳重，比如谦虚。世人总是心照不宣地认为，看他那个讨厌劲儿啊！

由上述文字可推知，“炫耀”是：

A.施展的舞台

B.成功的催化剂

C.“双刃剑”

D.金玉其外，败絮其中

38.特定的社会发展阶段，框定了相应的社会文化，特定的社会文化又决定着相应的财富文化，特定的财富文化决定相应的财富观。只有取之于民、用之于民的财富观已然成为社会较普遍的对财富的价值判断和价值追求时，盖茨式的、真正理解和认同“千金散尽还复来”的财富哲学的、热衷于慈善的企业家才会成批涌现。

这段话主要支持了这样一个观点，即：

A.中国的企业家不具备盖茨式的慈善精神

B.社会发展阶段决定了特定的慈善企业家

C.财富观正确与否在不同国度有不同答案

D.慈善家的“井喷”需要相应的财富文化

39.从管理角度上来讲,主管应该是强势的,“一只狮子带领的一群羊”会轻易击败“一只羊带领的一群狮子”。经营管理如同带兵打仗,作为团队领袖的主管,绝对需要稳定军心,给团队提起无论是精神上还是物质上的“主心骨”。缺乏强势,团队就缺乏士气和斗志，一个团队的强势是由这个团队的主管是否强势所决定的——虎啸震山岗，狮吼百兽惊！

这段话主要支持了这样一个观点，即：

A.团队主管的管理能力决定了这个团队的战斗力

B.一个团队的强弱和团队主管的强弱有直接关系

C.“狮子”和“羊”的最大差距在于不同的首领

D.只有团队强大了，其中的首领才能建立起威信

40.“道理”浅显易懂，是常理和常识，人们很容易识别其有“理”还是没“理”，同时也就不会轻易地盲从。而“真理”不一样，要么是自然世界的奥秘，要么是历史规律。这些都是平民百姓所不懂的。在“真理”面前，百姓们处于绝对的低位态，只有靠上面那些精英人物灌输给他们“真理”的知识。对于其是否有“理”，他们是不知晓的。

可以推知，上述文字意在解释：

A.“真理”比“道理”更具权威性的原因

B.“真理”比“道理”难以被参悟的原因

C.“真理”比“道理”被混为一体的原因

D.“真理”比“道理”更具欺骗性的原因

41.中国的粮食问题，仍然要靠自己，这是中国作为一个人口大国的国情所决定的。粮价是市场创造过程的客观结果，我们与其在价格干预上绞尽脑汁，不如把目光放长远，切实在农业基础设施、农业技术进步方面下大力气，珍惜每一寸土地，利用好每一项要素投入，保持粮食产量的稳定增长和粮食自给率的合适水平。在此基础上，才可能有“不管风吹浪打、胜似闲庭信步”的底气。

文中画线的“此基础”表示：

A.引进国外先进的农业技术，改变农业生产结构

B.提高粮食的销售价格，调动农民种粮的积极性

C.改善农业生产要素，保证足够适量的粮食产量

D.加大宏观调控，避免粮食市场掉入盲目的误区

42.日本的文化在战后一直在潜移默化地影响着西方，现在越来越成为主流文化的重要组成部分，村上隆、奈良美智、村上春树已经成了世界流行文化的突出符号;在《黑客帝国》等一批好莱坞大片中可以清楚地看到日本动漫的影子。而在这些影响着世界（包括中国）的日本文化中，我们看到的并不是非常表面化的“菊与刀”之类的东西，而是更加本质的东西，有些东西需要仔细考量才能真正领悟。

这段文字主要说明：

A.日本文化已经渗透到了世界很多国家的文化领域

B.《黑客帝国》表明美国文化呈现出东方化的趋势

C.日本已经改变策略，我们要提防深层的文化侵略

D.要抵制异域文化的侵袭，需要我们提高分析能力

根据短文回答 43～45 题：

_____哟！

你看那红的，黑的，白的，青的，嬉笑的，悲哀的，目眦欲裂的的面具，无论你怎样褒奖，怎样弃嫌，它们一点儿也不改变。红的还是红的，白的还是白的，目眦欲裂的还是目眦欲裂。人面呢？颜色比那纸制的小玩意好而且活动，带着生气。可是你褒奖它的时候，它虽是很高兴，脸上却装出很不情愿的样子；你指责他的时候，他虽是懊恼，脸上偏要显示出乐于纳言的颜色。

人面到底是靠不住呀！<u>我们要学做面具，但不要戴它，</u>因为面具后面应当让它空着才好。

43．第一句话具有统括全文的作用，横线上应填充的文字为：

A．人面却不同

B．纸制的面具则不同

C．纸制的面具更不同那人面

D．人面原不同那纸制的面具

44．对文尾画横线的句子，理解正确的是：

A．因为面具虽然称作假面具但它不会做假

B．因为面具固然有真实的一面但它毕竟是假面具

C．因为面具有真有假，真假令人莫辨

D．因为面具不会变化，假就是假，真就是真

45．短文将人面与面具对比，其用意强调说明的是：

A．人面有时比面具更假

B．面具有时比人面更假

C．人面比面具更善于表演

D．面具比人面更善于表演

46.美国五星上将麦克阿瑟统率百万雄师，驰骋沙场，却对自己的小儿子不听管教、不把书念好、无望进入西点军校而苦恼不已。将军尚且管教不了儿子，何况是普通人呢？现代青少年和麦克阿瑟儿子的时代不同，思想迥异，但其“叛逆不羁”的程度，实有过之而无不及，越来越难以管教了。

这段话主要支持了这样一个观点，即：

A.现在青少年难以管教，是普遍现象

B.美国上将都管不了孩子，何况常人

C.人无完人，管不了孩子，不用自责

D.对不同时代的孩子，管教方法不一

47.网络的出现使人们更加敢于大胆地表露自己的想法，因为“在网络上，没有人知道你是一条狗”。从而网络传播也促进了快餐文化的盛行，受众不再静下心研究作品，而只追求视觉上的刺激，他们平时在网络上看到的信息今天是一个样，明天又是另外一个样，长此以往，受众就会产生浮躁心理，对网络的信息产生不信任。

最符合这段文字中心思想的是：

A.网络文化是快餐文化的典型表现形态之一

B.主体隐蔽性致使网络文化及其传播产生负面效应

C.从长远来看，网络文化应该是一种泡沫文化

D.网络对传统文化带来的害处是不言而喻的

48.古代咏花诗对花的自然属性有丰富多彩的描绘。剪春萝花瓣前端呈不规则锯齿状，像剪出的花边，被描述为“谁把风刀剪菠萝，极知造化著功多”。写蜡梅的“洗却铅膏饰道装，檀心浅露紫香囊”，“饰道装”表明总体来说花口是黄色的，长在下陷成囊状的花托上，且基部有紫晕，所以说“檀心浅露紫香囊”。写山茶花“雪里开花到春晚，世间耐久孰如君”，野蔷薇“似锦如霞色，连春接夏开”。

这段文字说明的主要是：

A.人们赏析古代咏花诗的人文内涵和对自然属性的描述

B.古时候人们对花卉有细致深入的观察，并表达得言简意赅

C.古代咏花诗对花形、花色、开花时间有精彩纷呈的描述

D.中国古代诗人们观花咏花，留下名垂千古的诗篇

49.《简·爱》中罗彻斯特身为庄园主，财大气粗，对地位低下又其貌不扬的简·爱说：“我有权蔑视你！”但有坚强个性又渴望平等的简·爱反唇相讥：“你以为我穷，不好看，就没有自尊吗？不！我们在精神上是平等的！正像你和我最终通过坟墓平等地站在上帝面前一样。”这番话强烈地震撼了罗彻斯特。

这段文字主要表达的是：

A.自重方能赢得别人的尊重

B.在比自己强的人面前，不要畏缩

C.在比自己弱的人面前，不要骄纵

D.在现实生活中，人需要彼此尊重

50.复杂的现代民族—国家体系提示每一个试图从弱到强崛起的落后国家，硬软实力的强化首先不是一个外部竞争的问题，而是一个内部理顺的问题。只要一个国家内部问题重重，既无视经济上基本机制的建构，又忽视政治上政体的严肃选择，更抹杀社会文化的价值认同，那这样的国家就会始终处于民族—国家间竞争的弱势位置，即使它偶尔获得机遇成为一时大国甚至强国，它的长期维持能力也严重不足。

这段话主要支持了这样一个观点：

A.国家的软实力要比硬实力更具决定性

B.国家的内部问题要比外部问题更重要

C.经济、政治、文化共同决定国家实力

D.任何国家都不可能长期保持强势状态

51.一个人要有所敬畏，在自己心目中总有一些东西属于傲人的根本，是_____不得的。

填入划横线处最恰当的一项是：

A.张扬

B.亵渎

C.诋毁

D.冒犯

52.“为官不在多言”。这是中国自古以来的政治：这既是一种政治_____，更是做人的_____。

依次填入划横线处最恰当的一项是：

A.训诫，诚信

B.劝诫，精诚

C.训诲，至诚

D.训示，诚意

53.抗震救灾_____民族精神的活力，_____民族精神的内涵，_____民族精神的价值。民族精神成为战胜灾害的巨大力量。

依次填入划横线处最恰当的一项是：

A.展示，激发，彰显

B.彰显，展示，激发

C.彰显，激发，展示

D.激发，彰显，展示

54.与物质财富相比，人的精神财富的最大特点是_____，它是一种看不见的存在，一个人所拥有的精神财富的多少，别人只能凭_____知道。

依次填入划横线处最恰当的一项是：

A.无量，相处

B.无限，想象

C.无比，接触

D.无形，感觉

55.理论与创作恰如一辆车的两个轮子，失去一个，另一个就难以_____地前行了，理论是支点，失去支点，也就失去了_____。

依次填入划横线处最恰当的一项是：

A.稳健，平衡

B.正常，根基

C.平衡，力量

D.自如，重心

56.几株老梅竞斗雪开着满树的繁花，仿佛毫不以深冬为意；倒塌的亭子旁边还有一株山茶树，从暗绿的密叶里显出十几朵红花来，赫赫的在雪中明得如火，_____而且_____。

依次填入划横线处最恰当的一项是：

A.狂暴，混乱

B.愤怒，傲慢

C.张扬，动荡

D.猛烈，惊心

57.人类的大脑细胞具有_____的抵抗癌变的能力，不但可以调节人体免疫能力，还能_____肿瘤细胞的生长，人类实现自主抗癌不再是幻想。

依次填入划横线处最恰当的一项是：

A.显著，减缓

B.潜在，遏制

C.轻微，压迫

D.优异，阻止

58.神话基本上不是靠理性原则、逻辑思维来安排的，而是依_____展开，因此充满了_____的色彩。神话之中的神，往往都会有明显的情绪表现，代表着一种尚未经过文化陶冶及修饰的，较为自然、原始、粗糙的人性面貌。

依次填入划横线处最恰当的一项是：

A.情感，感性
B.情节，朴实
C.情绪，率性
D.情趣，喜剧

59.归属是人的一种_____需要，人在社会中总是_____归属一定的群体。
依次填入划横线处最恰当的一项是：
A.高级心理，渴望自己
B.复杂心情，期望个人
C.特殊感情，希望个体
D.社会交往，自然而然

60.一种文化决不能靠_____其他文化而得到真正的发展，有没有容纳外来文化成分的气魄，能不能_____和消化并不机械照搬、盲目崇外，正是衡量一种文化有没有生命力的标准。
依次填入划横线处最恰当的一项是：
A.排挤，吸收
B.排斥，吸纳
C.诽谤，吸纳
D.排斥，吸收

第三部分　判断推理

（共 40 题，参考时限 40 分钟）

一、定义判断：共 10 题。每道题先给出一个概念的定义，然后分别列出四种行为。要求你严格依据定义从中选出一个最符合或最不符合该定义的答案。注意：假设这个定义是正确的，不容置疑的。

61．继续教育：是指针对专业技术人员进行的以更新、补充、拓宽专业知识和培养、提高业务能力为目的的非学历教育。根据以上定义，下列各项中属于继续教育的是
A．许多农村中学教师通过函授教育取得了本科文凭
B．高等院校已获得教授、副教授职称的教师在职攻读博士学位
C．为使小学教师适应新的课程标准，教育局连续三年举办暑期培训
D．劳动局为帮助下岗职工实现再就业举办的多种形式职业培训

62．网络成瘾：是指个体反复过度使用网络导致的一种精神行为障碍，表现为对使用网络产生强烈预防，突然停止或减少使用时出现烦躁、注意力不集中、睡眠障碍等。以下属于网络成瘾的行为症候是
A．李小兵高考之后，父母对其上网不再过问，他一不上网就感到精神恍惚
B．学生张某勤工俭学，为某网吧做管理员，全部业余时间都在网吧，经常睡眠不足
C．某公司销售部经理整天泡在网上，联络客户、处理订单、工作压力大，使他有些烦躁
D．某职业技术学院电子商务专业的几位学生合伙开了电子购物网站，生意火爆，几乎没时间下线，老师说他们上课都有点心不在焉

63.信息指的是客观世界的物质运动与主观世界精神活动所表现出来的各种状态特征的总和。这些特征被人的感觉器官或仪器所感觉到或测量到并被记录或表达下来，就成为了一些数据、图像、符号、语言、文字等，它们包含着所表征事物或事件的内容。信息技术则是有关信息的产生、收集、接受、处理、存贮、检索等技术的总称。

根据上述定义，下列不属于信息技术的是：

A.微电子技术（提供电脑芯片）

B.计算机技术、通信技术、信息存贮技术

C.数据库技术、网络技术

D.最新工程技术，如纳米技术

64.横向收购是指生产同类（或同种）商品或服务的企业之间的收购。它一般涉及在同种商业活动经营和竞争的两家企业，其目的在于消除竞争，扩大市场份额，增加收购公司的垄断实力或形成规模效应。

根据上述定义，下列属于横向收购的是：

A.石化企业对石油制品销售企业的并购

B.白酒生产企业并购啤酒生产企业

C.美国著名零售商业公司蒙哥马利—沃德公司被美孚石油公司吞并

D.1987 年美国汽车公司被克莱斯勒汽车公司收购

65.发散思维是指在创造和解决问题的思考过程中，从已有的信息出发，尽可能向各个方向扩展，不受已知的或现存的方式、方法、规则和范畴的约束，并且从这种扩散、辐射和求异式的思考中，求得多种不同的解决办法，衍生出各种不同的结果。

根据以上定义，下列不属于发散思维的是：

A.化学能能产生电能，据此伏特发明了伏打电池；反过来电能也能产生化学能，通过电解，戴维发现了钾、钠等 7 种元素

B.19 世纪末法国园艺学家莫尼哀从植物的盘根错节想到水泥加固

C.数学运算过程中的“一题多解”

D.理论工作者依据许多现成的资料归纳出一种结论

66.领导意味着确立方向和战略决策，激励与鼓舞他人，为变革创建远景。管理意味着执行计划，制定实现目标的详细步骤和时间表，分配资源，支配日常工作，完成活动。管理者是把事情做正确的人，而领导者是做正确的事情的人。

根据上述定义，下列属于领导的是：

A.公司的董事长

B.军队的基层连长

C.政府的新闻发言人

D.企业的经理人

67.意外利润指企业由于外界条件的变化，而并非因为本身经营有方所获得的利润，相比额外利润它不是企业经营所致，而是在企业完全没有预料的情况下发生的、超出计划的部分利润所得。

根据上述定义，下列属于意外利润的是：

A.某市在郊外修建了一条铁路，沿线的小餐馆生意越来越红火

B.某公司营业一直不景气，于是更换了业务主管，结果营业额上升

C.某服装厂引进了先进的设备，结果获得了更多的利润

D.某金融公司由于与大客户签订合同成功，获得了更多的利润

68.价格竞争是指商品生产者为了增加商品销售量，击败对手，提高赢利水平，利用价格作为竞争手段之一。

根据上述定义，下列不属于价格竞争的是：

A.甲公司为招徕顾客而打折销售

B.乙公司为长期顾客降价优惠
C.丙公司以赠小商品来招揽顾客
D.丁公司靠加大广告宣传来招揽顾客

69.金融诈骗犯罪是指采取虚构事实或隐瞒事实真相等方法，非法骗取金融机构资财或信用致使金融秩序遭到破坏，使国家资财遭受损失的行为。

根据上述定义，下面不属于金融诈骗犯罪的是：
A.甲某以“外商”为名骗取银行某支行金额100万美元的备用信用证
B.乙公司因经营不善到期未能偿还银行贷款，致使银行遭受损失
C.丙团伙伪造国务院批文，伪造成立“中华福利银行”
D.丁团伙非法集资百万

70.法律援助是指在国家设立的法律援助机构的指导和协调下，律师、公证人员、基层法律工作者等法律服务人员依法为经济困难或特殊案件的当事人给予减、免收费提供法律帮助的一项法律制度。它有一般对象和特殊对象，前者是要审查其是否具备援助条件的中国公民；后者是指符合刑事诉讼法和司法部、最高人民法院关于开展刑事法律援助的联合通知规定的刑事被告人。

根据上述定义，下列属于法律援助对象的是：
A.在中国犯抢劫罪的外国人
B.确因经济困难，无能力或无完全能力支付法律服务费用的人
C.因经济困难无能力聘请律师的作为残疾人的刑事嫌疑人
D.在刑事案件中，委托了辩护人的外国籍被告人

二、类比推理：共10题。先给出一对相关的词，要求你在备选答案中找出一对与之在逻辑关系上最为贴近或相似的词。

71.（　　）对于　鱼虾，相当于　草原　对于（　　）
A.养殖；放牧
B.渔民；牧民
C.水产；牧草
D.海洋；牛羊

72．交通肇事　与　道路　的关系，相当于（　　）与（　　）的关系
A．食物中毒；医院
B．瓦斯爆炸；矿井
C．校舍坍塌；地震
D．河堤溃决；汛期

73．苦的：甜的
A．决定性的：谨慎的
B．简单的：简洁的
C．有序的：默许的
D．高兴的：伤心的

74．中国：国家
A．秦国：燕国

B. 人：动物
C. 武夷山：武夷山脉
D. 生物：植物

75. 音量：影响
A. 性情：脆弱
B. 哭：呼喊
C. 小费：舞会
D. 蒸馏：纯度

76. 清新：空气
A. 高兴：开心
B. 郑重：答案
C. 肥沃：土地
D. 得意：生气

77. 公鸡：家禽
A. 母鸡：矮脚鸡
B. 小虾：有袋动物
C. 卷发：头发
D. 母马：牲畜

78. 大海：鱼
A. 天空：小鸟
B. 大地：高山
C. 猪：森林
D. 果子：核

79. 成功：失败
A. 开始：中断
B. 幸福：悲哀
C. 希望：失望
D. 喜欢：仇恨

80. 教师：教室
A. 勇士：枪支
B. 部队：战斗
C. 战场：战士
D. 士兵：军营

三、图形推理：共 10 题。请按每道题的答题要求作答。

81.

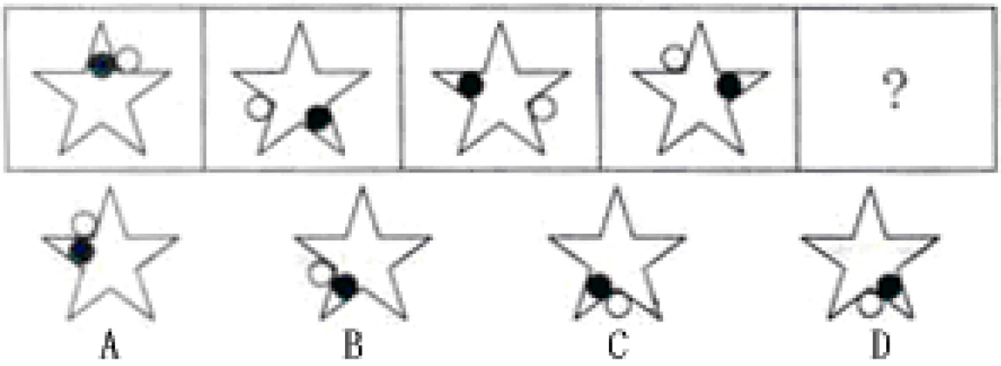

从所给的四个选项中选择最合适的一个填入问号处，使之呈现一定的规律性。

82．

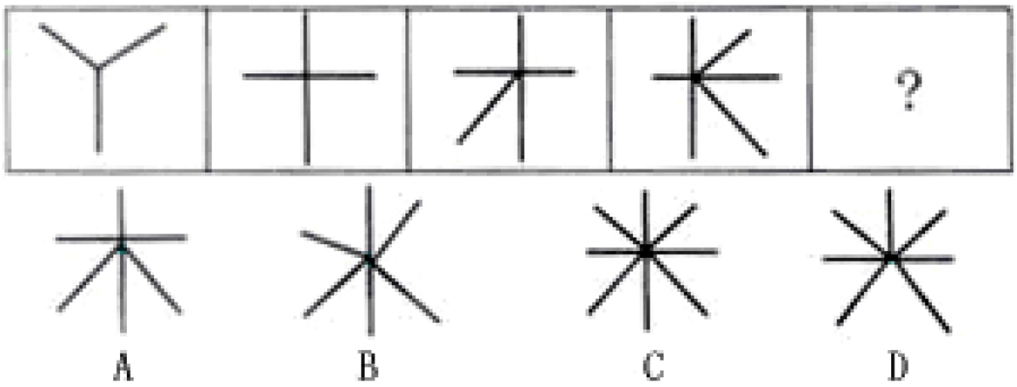

从所给的四个选项中选择最合适的一个填入问号处，使之呈现一定的规律性。

83．

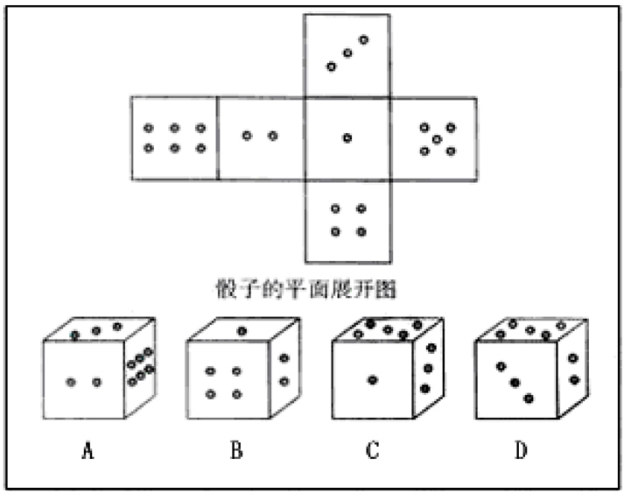

84．

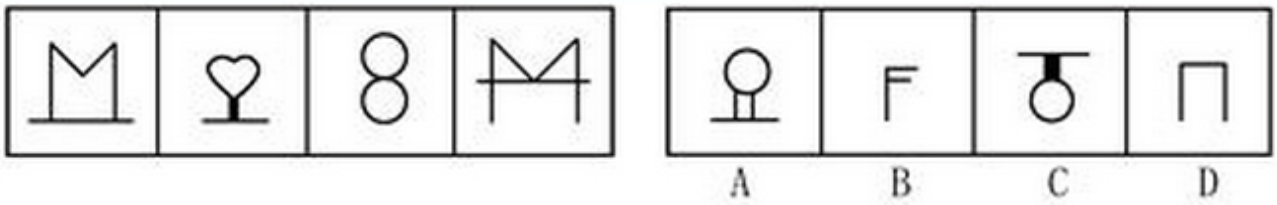

每题目的左边四个图形呈现一定的规律性，你需要从右边所给出的备选答案中选出一个最合理的答案，使之符合左边四个图形的规律性。

85.

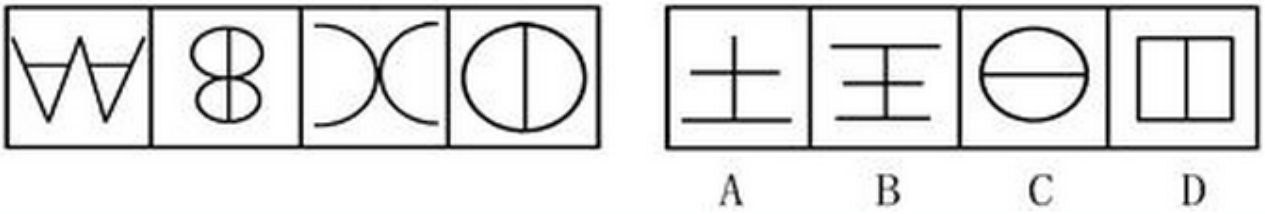

每题目的左边四个图形呈现一定的规律性，你需要从右边所给出的备选答案中选出一个最合理的答案，使之符合左边四个图形的规律性。

86.

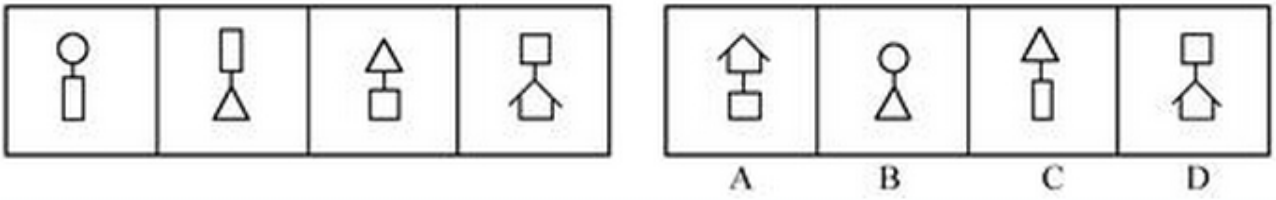

每题目的左边四个图形呈现一定的规律性，你需要从右边所给出的备选答案中选出一个最合理的答案，使之符合左边四个图形的规律性。

87.

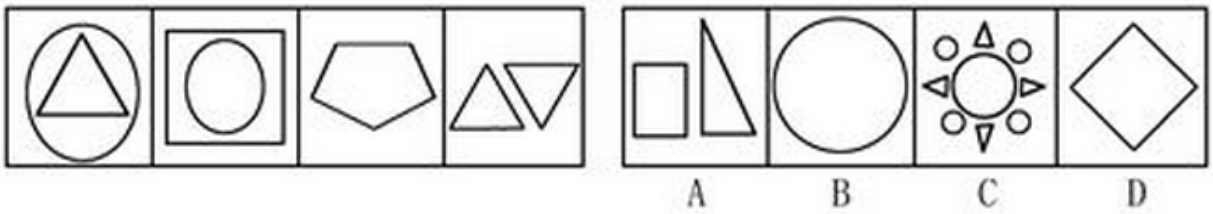

每题目的左边四个图形呈现一定的规律性，你需要从右边所给出的备选答案中选出一个最合理的答案，使之符合左边四个图形的规律性。

88.

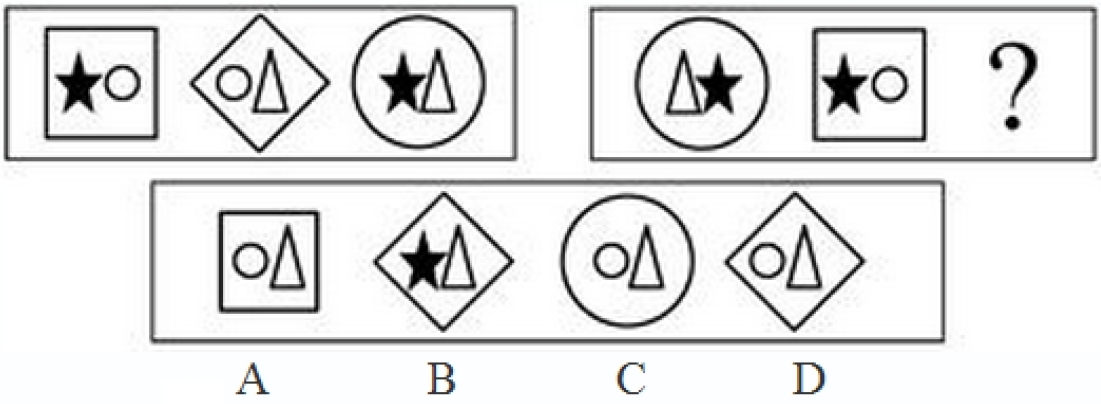

从所给的四个选项中选择最合适的一个填入问号处，使之呈现一定的规律性。

89.

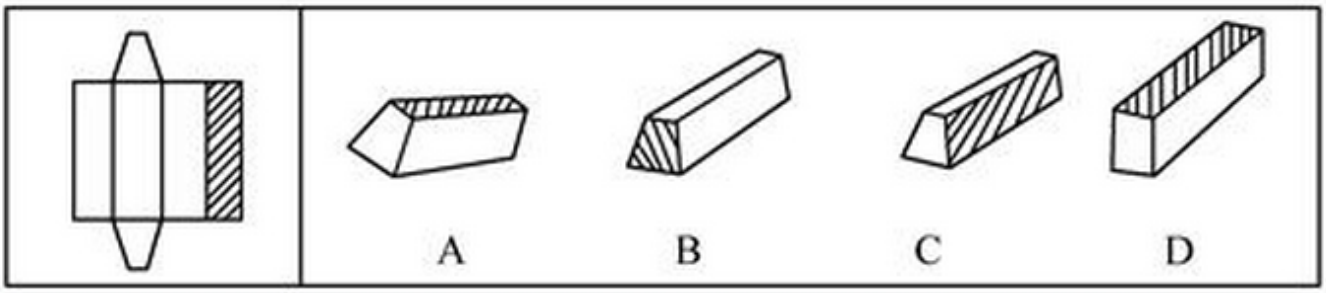

在右面的 4 个图形中，只有一个是由左边的纸板折叠而成。你需要选出正确的一个。

90.

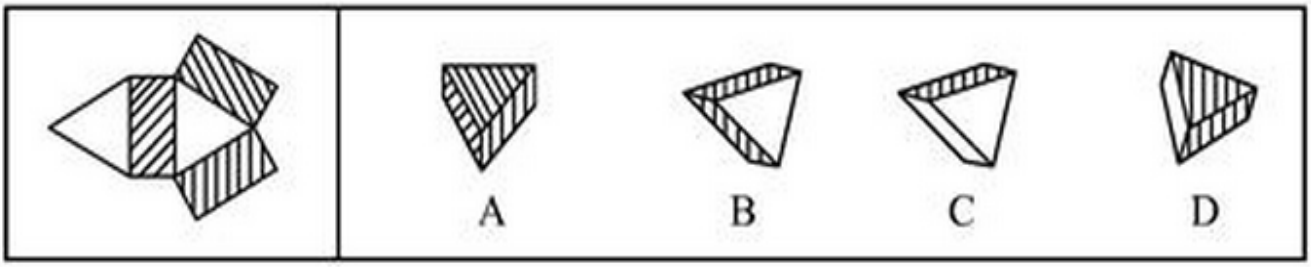

在右面的 4 个图形中，只有一个是由左边的纸板折叠而成。你需要选出正确的一个。

四、逻辑推理：共 10 题。每题给出一段陈述。这段陈述被假设是正确的，不容置疑的。要求你根据这段陈述，选出一个答案。注意，正确答案应与所给的陈述相符合，不需要任何附加说明即可从陈述中直接推出。

91．张教授是学术道德和学术诚信委员会委员，所以网上批评他学术不端行为的帖子不可能是真的。

以下哪项如果为真，上述推断才是必然可靠的？

A．该委员会的委员在入选之前都经过严格审查。

B．网络上的言论是不可靠的，且批评的帖子没有署真名。

C．该委员会的委员从来没有人被指责有学术不端行为。

92．随着中国经济的发展，私人轿车进入家庭，对中国人来说已不再是遥远的梦想。然而，随着私家车的日益增多，将使本来就十分严重的交通紧张状况面临雪上加霜的困境。因此，中国的交通问题最终必然限制私人轿车的发展。

以下哪项如果为真，最能驳斥上述观点？

A．应先发展交通，再发展轿车工业。

B．私人轿车的增多不是交通紧张状况加剧的主要原因。

C．随着轿车进入家庭，必将带动中国交通的大发展，从来就是先有车，然后才有路。

D．在人口众多、交通不发达的中国，发展私人轿车是不切实际的。

93.水是未来人类长期驻扎月球最重要的物质，月球上是否有丰富的水，一直是科学家探索的目标。月球南极附近一些环形山的凹陷处终年见不到阳光，温度约为零下 173 摄氏度，因此有推测称那里有可能存在较厚的冰盖。

以下哪项如果为真，最能颠覆上述假说？

A.月球上水的凝固温度与地球不同

B.月球南极被陨石撞击后新生成了一些小坑

C.月球南极个别环形山凹陷处有一定量的冰块

D.过去被认为能反映“冰盖”存在的信号，源自环形山内壁的石块

94.20 世纪 70 年代以来，光导纤维、非晶态、新型陶瓷、碳 50、钛合金、纳米材料、智能材料等具有各种特殊性能的材料不断涌现。目前已有 25 万种性能各异的材料问世，纳米科技由于其一系列独特的性能及广泛应用，正在形成一个新产业群落，推动并影响整个科学技术研究及产业的发展。

以下哪项如果为真，最能加强上述断定？

A.某些重要材料的出现，往往产生巨大的经济效益

B.材料技术的发展是各种新技术发展的基础

C.一系列新兴产业群落如纳米科技产业群正在崛起

D.第五次技术革命是智能化革命

95.在冰河世纪中期，地球上有数百万的猛犸象，然而两万年之后，他们几乎全部灭绝。从对数百个猛犸象化石上萃取下来的 DNA 进行检测后发现，猛犸象个体之间的基因差异并不明显，所以它们不能适应自己的环境。10 万年前的冰河世纪晚期的世界森林扩张最终导致许多动物所赖以生存的冰冻草原后来慢慢被森林所取代。由此可以推出：

A.该对这些巨大动物从历史上消失负责的是饥饿的史前猎人

B.气候的剧变是猛犸象绝迹的主因

C.森林扩张最终导致猛犸象灭绝

D.灭绝是其基因变异的结果

96.何老师、李老师、詹老师都买了新手机，手机的牌子分别是诺基亚、摩托罗拉、三星，他们让小王猜他们各自买的是什么牌子的手机。小王猜道："何老师买的诺基亚手机，詹老师买的不是三星手机，李老师买的不是诺基亚手机。"事实上，小王的上述猜测，只对了一个。

由上述断定可推出以下哪项结论？

A.何老师买的是摩托罗拉，李老师买的是诺基亚，詹老师买的是三星

B.何老师买的是诺基亚，李老师买的是三星，詹老师买的是摩托罗拉

C.何老师买的是诺基亚，李老师买的是摩托罗拉，詹老师买的是三星

D.何老师买的是三星，李老师买的是诺基亚，詹老师买的是摩托罗拉

97.某旅行社组织了两个旅游团，一个团去北京旅游，一个团去杭州旅游。由于两个团同时出发，所以同一个人不可能跟两个团。所有去杭州旅游的人都是北京人，有些四川人参加了北京的旅游团，所有的四川人都喜欢吃辣椒。

如果以上说法是正确的，那么下列哪个也一定是正确的？

A.旅游团中不去北京旅游的人都不喜欢吃辣椒

B.旅游团中有些四川人没有参加去杭州的旅游

C.旅游团中有些北京人不去杭州旅游

D.旅游团中有些参加杭州旅游的人不喜欢吃辣椒

98.有一种微生物，它产生毒素污染河水时会使河水变成绿色，这种现象被称为泛绿。当鸭子的主要食物河虾被这种有毒微生物污染时，鸭子就不会在那些区域觅食。对于鸭子的这种行为，科学家的一种解释认为，鸭子在某个地方正式觅食之前会先尝几只河虾，并且能够察觉出其中的任何毒素。

以下哪项为真，将最有力地表明上述解释是不正确的？

A.当河里发生泛绿现象的时候，既看不到鸭子，水里也没有河虾

B.鸭子在某个水域出现是一种显著的标志，表明那里可以找到其他水生生物

C.少量的微生物毒素不会产生什么危害，但是过量的话还是会使鸭子死亡的

D.当没有受到泛绿影响的一片河水被人为地染成绿色时，鸭子也不吃那些地方的河虾

99.当在消毒柜中消毒时，不含水分的餐盘包括其内部可以达到很高的、足以把所有引起餐盘中毒的细菌杀死的温度，但是含有水分的餐盘的内部则达不到这样高的温度。

由上述断定不能推出的结论是哪项？

A.水分可以有效地阻止微波加热餐盘的内部

B.如果事先将要消毒的餐盘擦干，就能更彻底地消毒餐盘

C.当用消毒柜消毒餐盘时，其原有的杀菌功能大大减弱

D.经过消毒柜消毒的餐盘如果有残留的细菌，则其中一定含有水分

100.某镇组织科姚科长在接受当地记者的采访时说："近年来刚进入机关的干部对下基层锻炼的兴趣普遍比以前强多了，我镇的机关干部对于下基层的报名十分踊跃，这在几年前几乎是不可思议的。"

姚科长的结论基于以下哪项假设？

A.机关干部下基层锻炼，对当地的发展起到推动的作用

B.对待下基层的态度是衡量是否有下基层兴趣的重要标准

C.近年来进入该镇的干部较前几年的比起来有较高的综合素质

D.该镇机关干部对下基层锻炼产生兴趣，是由于基层待遇提高

第四部分　常识判断

（共 20 题，参考时限 10 分钟）

要求你依据常识做出判断。请注意，似乎合理的答案可能有多种，你应选择最为合理的一个。

101.科学发展观的本质特征是：

A．实践性

B．科学性

C．可持续性

D．可协调性

102．坚定不移惩治腐败是我们党有力量的表现，也是全党同志与广大人民群众的共同愿望，"党的力量"来源于：

A．军队

B．加强党风建设

C．人民群众

D．共产主义理想信念

103.根据我国宪法的规定，下列机关中_____有权制定行政法规。

A．全国人大

B．全国人大常委会

C．国务院

D．国务院各部委

104．西游记中的西天是指：

A．埃及

B．印度

C. 西藏
D. 新疆

105.下面诗词搭配正确的是：
A.随风潜入夜，润物细无声——《春夜喜雨》李白
B.接天莲叶无穷碧，映日荷花别样红——《晓出净慈寺送林子方》杨万里
C.不是话中偏爱菊，此话开尽更无花——《菊花》陶渊明
D.洛阳亲友如相问，一片冰心在玉壶——《凉州词》王昌龄

106.三字经的派别是：
A. 儒家
B. 道家
C. 法家
D. 墨家

107.紫外线促使人体合成_____以预防佝偻病。
A. 维生素 A
B. 维生素 B
C. 维生素 C
D. 维生素 D

108.声音在哪个介质中传播最快？
A. 空气
B. 金属
C. 玻璃
D. 水

109.我们感冒时，常会感到呼吸不畅，主要原因是：
A. 器官、支气管分泌痰液太多
B. 鼻粘膜分泌液过多
C. 鼻粘膜充血肿胀
D. 声带充血肿胀

110.家里的白炽灯用久了会发黑，是因为：
A. 灰尘
B. 钨蒸气凝华
C. 钨丝烧断
D. 灯泡变旧

111.西藏自古以来就是中国领土不可分割的一部分，藏族是中华民族大家庭中的重要成员，我国历史上中央政府对西藏地方行使主权是：
A.从宋朝到现在
B.从元朝到现在
C.从明朝到现在

D.从清朝到现在

112.下列关于劳动合同期限的说法不正确的是：
A.劳动合同期限三个月以上不满一年的试用期不得超过一个月
B.劳动合同期限一年以上不满三年的，试用期不得超过三个月
C.三年以上固定期限和无固定期限的劳动合同，试用期不得超过六个月
D.以完成一定工作任务为期限的劳动合同期限不满三个月的，不得约定试用期

113.《〈中华人民共和国继承法〉若干问题的意见》中规定，对被继承人生活提供了主要经济来源，或在劳务等方面给予了主要扶助的，应当认定其尽了主要赡养义务。
在司法实践中，不属于“尽了主要赡养义务”的是：
A.子女与老人共同生活多年
B.对老人的帮助具有持续性、长期性
C.为老人日常生活提供了帮助，如老人生病时进行护理
D.在经济上为老人生活提供了帮助，老人主要靠其提供的费用生活

114.问题面前，是迎难而上，还是绕着走，直接反映一个干部的精神风貌，也折射出这名干部对待工作的态度和责任心。在解放思想中破解难题存在风险，甚至受到别人的责难，我们应该坚持的正确态度是：
A.没有百分之百的把握不去做
B.上级领导没有点头的，不便去做
C.为避免头脑发热，凡事都得找出处
D.冲破习惯和传统思维的束缚，敢想也敢做

115.大气层中的温室气体能够透过太阳的短波辐射，但同时吸收地面放射出的长波辐射，从而产生温室效应。如果大气中没有温室气体，地表平均气温将会是零下18度。正是因为大气中温室气体的存在，地球现在的地表平均气温为：
A.零上5度
B.零上10度
C.零上15度
D.零上20度

116.甲县人大代表李某，于2010年当选为该县人大代表，一年后，因私迁入另一个县居住，那么他应：
A.享有甲县人民代表大会代表资格到期满
B.自然转任乙县人民代表大会代表
C.按正常工作调动手续转任乙县人民代表大会代表
D.被终止甲县人民代表大会代表资格

117.下列各项中，属于行政处罚的是：
A.罚金
B.拘役
C.责令停产停业
D.管制

118.三个重量相同的实心铅球、铁球和铝球，将它们用细线分别挂在同样的弹簧秤下并浸入水中，比较三个

弹簧秤的读数是：

A.挂铝球的最大

B.挂铅球的最大

C.挂铁球的最大

D.三者一样大

119.中国人民银行公布，自2008年3月25日起，上调存款类金融机构人民币存款准备金率0.5个百分点。下列关于提高存款准备金率说法错误的是：

A.提高存款准备金率是为了减少银行流动资金

B.提高存款准备金率是国家对经济进行宏观调控的货币手段

C.提高存款准备金率能够吸收公众更多的存款

D.提高存款准备金率是银根紧缩政策

120.向级别与本机关相同的有关主管部门请求批准某事项应使用：

A.请示

B.函

C.批复

D.报告

第五部分　资料分析

（共20题，参考时限20分钟）

所给出的图、表、文字或综合性资料均有若干个问题要你回答。你应根据资料提供的信息进行分析、比较、计算和判断处理。

一、根据下列材料回答121～125题：

以下是反映我国人才资源现状的一些数据：在高层次人才方面，两院院士由刚建院的233人和96人，发展到2003年的688人和663人。在教育科技人才方面，2003年中国科技人员总数达320多万人，比1993年增长近1/3。从我国专业技术人才队伍的学历来看，从1999年到2003年本科人才的比例由18.1%上升到24.2%。从全国的国有企事业单位专业技术人员的变动来看，1990年国有企事业单位总人数为9443万人，到2003年降到5575万人，但是，专业技术人员总数却由1080.9万人增长到2174万人。以平均每万名职工中拥有专业技术人员的比例来看，1990年为1144.7人，到了2004年增为3899.5人。

在全国29个专业技术系列中，高级职称以上的高层次人才总计为157.3万人，仅占人才总量的5.5%。

目前，我国企业专业技术人员比例偏低，仅占35%，远低于美、英德80.8%和61.4%。我国高级技工占职工总数的比重仅占5%，西方发达国家这一比例超过35%。

121．到2003年，我国两院院士人数已经相当于建院初期的：

A．4.1倍　　B．3.9倍

C．3.7倍　　D．3.5倍

122．我国1993年科技人员总数约为：

A.185万人　　B．218万人

C．232万人　　D．240万人

123．我国平均每个专业技术系列中拥有的高级职称以上的高层次人才约为：

A．4.66万人　　B．5.42万人

C．5.71万人　　D．6.13万人

124．2003 年与 1990 年相比，国有企事业单位中的专业技术人员占国有企事业单位职工总数的比例上升了：

A．22.6%　　B．25.3%

C．27.5%　　D．28.8%

125．以下判断不正确的是：

A．每万名职工拥有的专业技术人员 10 多年间增长了 2 倍多

B．我国本科学历人才占专业技术人才队伍的比重接近四分之一

C．我国高级技工占职工总数的比重仅为西方发达国家的七分之一

D．国有企事业单位中专业技术人员数量变化趋势与职工总数变化成正相关

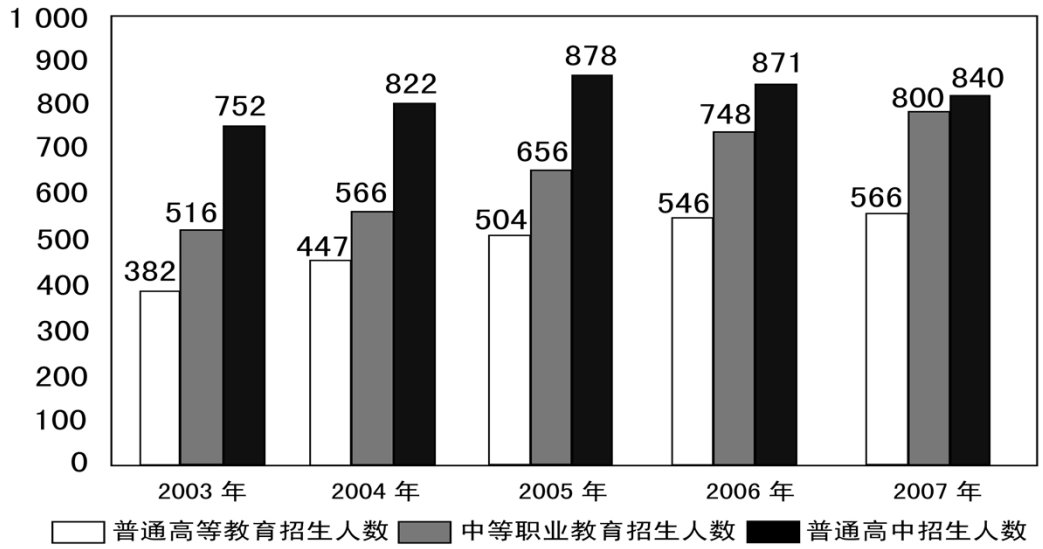

图 1　2003—2007 年各类教育招生人数（万人）

二、根据所给图 1 和文字资料回答 126～130 题。

我国 2007 全年普通高等教育招生 566 万人，在校生 1885 万人，毕业生 448 万人，各类中等职业教育招生 800 万人，在校生 2000 万人，毕业生 530 万人。全国普通高中招生 840 万人，在校生 2522 万人，毕业生 788 万人。全国初中招生 1869 万人，在校生 5736 万人，毕业生 1954 万人。普通小学招生 1736 万人，在校生 10564 万人，毕业生 1870 万人。我国 2006 全年普通高等教育招生 546 万人，在校生 1739 万人，毕业生 377 万人，各类中等职业教育招生 748 万人，在校生 1809 万人，毕业生 476 万人。全国普通高中招生 871 万人，在校生 2515 万人，毕业生 727 万人。全国初中招生 1930 万人，在校生 5958 万人，毕业生 2072 万人。普通小学招生 1729 万人，在校生 10712 万人，毕业生 1928 万人。

从全国 31 个省份共提取 76 所高院校 2162 名大学生进行调查，道德类涉及道德品质或者关系的题目中，当提问："你最看重人的哪三种品质或关系"，选择比例前五名的选项依次是"诚信"、"关爱"、"宽容"、"负责任"、和"沟通"，选择比例依次为 74.70%、65.40%、65.17%、49.49%、35.89%，前五名的选项均为积极道德意识；而当提问改为："你觉得现在的人实际上哪三种品质或相互关系居多"，选择比例前五名的选项依次为"相互利用"、"冷漠"、"不负责任"、"欺诈"、"关爱"，选择比例依次为 62.49%、54.85%、43.52%、34.64%、29.19%，前五名的选项有 4 项是消极道德意识。

虽然，大学生的道德期许与现实道德有很大的落差，这并不影响大学生保持良好的道德习惯，调查显示，大学生在爱护公共卫生上，选择"随手扔掉"的仅占 3.5%；乘车时对老弱病残人士让座的态度上，自认会"主动让座"的达 79.0%。

调查主要从爱国与民族意识、文史哲常识和文化与生活价值观三个方面进行考察。调查显示，大学生具有很强的民族自尊心，当问到“被误认是日本或者韩国人时”，高达 92.0%大学生认为会“声明是中国人”，只有 2.4%大学生认为自己会“干脆回答是”，也只有 5.6%的大学生认为自己会保持“沉默”。在爱国观念上，大学生对于我国在某些方面落后于其他国家，表示“立志为国争光”的占 55.7%，表示“对社会风气不满”的占 33.3%，而表示“无所谓”的占 11.0%。

理想信念是文化和生活价值观的重要组成部分，大学生作为国家培养教育的栋梁之材，理想是引领人生前进的重要航标，在树立人生理想问题上，选择“有理想，并为实现理想而努力”的大学生占 65.8%，选择“有理想，但觉得要实现很困难”的占 30.5%，而选择“无所谓理想，每天能过得去就行”的占 3.7%。可见，大部分大学生还是有明确的理想抱负，但仍有不少大学生对于如何实现理想抱有消极的态度。问卷还进而考察大学生的信念观，信念是激发一个人奋发进取、实现理想的重要支撑力量。自认“总是有信念支持”的大学生占 40.4%，而自认“有时有信念支持”的大学生多达 52.8%，大部分大学生在人生信念这个问题上还处于摇摆状态，既想努力向前，同时又有畏难情绪。

126.2007 年我国普通高等教育招生规模扩大了：

A.3.7%　　B.4.5%

C.4.8%　　D.6.5%

127.2007 年高中毕业生占当年全体毕业生人数的比例是：

A.9.8%　　B.14.1%

C.9.5%　　D.8.5%

128.2007 年我国中等职业教育招生人数比上一年：

A.下降了 5.96%　　B.提高了 5.96%

C.下降了 6.95%　　D.提高了 6.95%

129.通过对心理期许道德状况和自认现实道德状况的对比分析，可以发现：

A.大学生对优良的道德品质还是非常看重的

B.大学生对现实生活中实际存在的道德品质做出消极的评价

C.大学生的道德期许与实际道德有落差，但不是极大

D.大学生看重优良的道德品质，但对实际存在的道德品质做出消极评价

130.从爱国与民族意识、文史哲常识和文化与生活价值观考察，发现：

A.大学生有人生的理想信念，但缺少精神的滋养和文化的浸润

B.有相当一部分大学生对我国某些方面落后的现状持消极态度

C.大学生具有强烈爱国与民族意识，丰富的文史哲知识，健康的文化情趣，但理想信念摇摆不定

D.大学生理想信念坚定，爱国与民族意识强，学识丰厚

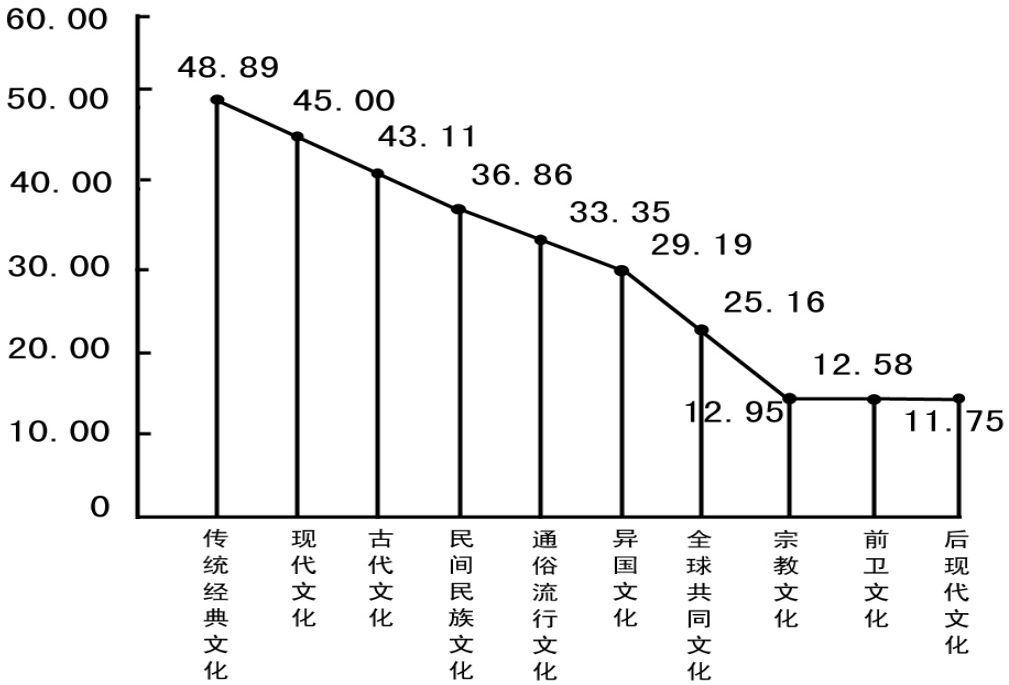

图 2　大学生喜欢的十类文化百分比降序图

三、根据所给图 2 和文字资料回答 131～135 题。

在大学生文化和生活价值观上，问卷通过多选题型考察大学生的文化生活趋向，大学生喜欢的十类文化排序分别是：传统经典文化、现代文化、古代文化、中国民间民族文化、通俗流行文化、异国文化、全球共同文化、宗教文化、前卫（超前）文化和后现代文化，大学生作为一个高知群体，在文化价值取向上展现出传统与现代交织的态势，大学生既热衷于现代文化，也保持对传统经典文化最浓厚的兴趣，只有小部分的大学生自认比较喜欢前卫文化和后现代文化。

在考察法律意识方面，问卷主要通过考察公民解决纠纷的途径来反映公民的法律意识。问卷设定了三种纠纷解决途径，即法律途径（“遵循法律和政策规定解决”）、行政途径（“找单位和领导帮助解决”）和武力途径（“通过恐吓、武力或其他施压方式解决”）三种，大学生在纠纷解决方面的选择情况分别为 67.6%、28.9%、3.5%。应该说，只有极少部分大学生采取武力途径解决纠纷。在法律常识方面，大学生对法律性质的正确认识高达 91.2%，在对我国已经颁布的部门法的了解上，选择“宪法”、“合同法”、“民事诉讼法”“继承法”、“婚姻法”的分别为：96.7%、94.7%、93.7%、89.8%、95.1%，几乎都在 90%以上，在调查中，我们还发现，大学生也以自己的实际行动来践行和维护法律。

在知识产权方面，93%的被调查者知道“世界知识产权日”，76%的被调查者明确我国国家知识产权战略现在是从“制定”转入“实施”，48%的被调查者关注过“北京市高级人民法院 2007 年受理的《十大知识产权典型案例》”。

在科学意识方面，大学生自认在日常工作和学习中，选择“按他人意志办事”的仅占 6.3%，选择“据自己兴趣办事”和“按客观规律办事”的占 45.6%、48.1%，而对“科学发展观”，表示“明确知道”的占 35.7%，表示“知道一些，不太明确”的占 58.6%，而表示“不知道”的占 5.6%。

在科学行为方面，把大学生发现、思考和解决问题的能力作为考察的重点。大学生自认“很少遇到问题”的仅占 22.7%，而认为“经常遇到问题”、“善于发现问题的原因”、“善于提出解决问题的办法”、“善于解决问题”四项的选择比例分别为：57.1%、43.4%、39.5%和 37.2%。

131.根据上图提供的信息可考察出大学生的文化生活趋向是：

A.对现代文化有浓厚的学习兴趣

B.传统与现代交织的态势

C.热衷于传统经典文化

D.一批人比较喜欢前卫和后现代文化

132.根据所给文字资料得出结论：

A.大学生用法律途径解决纠纷多于行政途径，用行政途径多于武力

B.在法律意识和法律常识方面，大学生是一个强势群体

C.大学生能够以自己的实际行动来践行和维护法律
D.大学生法律意识强，法律知识丰富，并且是遵守和维护法律的先锋

133.以上所给文字资料表明：
A.“实施知识产权战略”已深入人心
B.大学生对知识产权的认识程度参差不齐
C.高校建立了知识产权教育体系和宣传体系
D.在经济全球化的今天，知识产权保护已成为大学生重要的游戏规则

134.根据所给文字资料判定：
A.在科学意识、科学行为方面，大学生是一个高知群体
B.大学生有明确的科学观念，但动手解决问题的能力不强
C.大学生从发现问题、思考问题到解决问题呈递增的过程
D.大学生缺乏系统明确的科学观念，特别是动手、解决问题的能力

135.上述图表和文字资料透视出：
A.当代大学生的基础性人文素质状况
B.当代大学生的发展性人文素质状况
C.当代大学生的竞争性人文素质状况
D.当代大学生的人文素质潜力发展状况

四、根据下列表格回答136～140题。

2007年江苏省农村劳动力资源总量及构成

	全省	苏南地区	苏中地区	苏北地区
农村常住劳动力资源总量（万人）	3060.4	982.4	770.3	1307.7
农村常住劳动力性别构成（%）				
男性	48.7	51.6	46.3	47.9
女性	51.3	48.4	53.7	52.1
农村常住劳动力年龄构成（%）				
20岁及以下	12.2	11.0	9.3	15.0
21～30岁	14.4	18.5	10.9	13.3
31～40岁	23.2	25.7	22.1	21.9
41～50岁	22.2	21.8	22.9	22.0
50岁以上	28.0	23.0	34.8	27.8
农村常住劳动力文化程度构成（%）				
文盲	5.2	2.1	5.2	7.6
小学	29.4	25.2	33.5	30.1
初中	50.2	54.8	46.6	48.9
高中	13.4	15.3	13.1	12.1
大专及以上	1.8	2.6	1.6	1.3

注：江苏全省分为苏南、苏中、苏北三个地区。

136.苏南地区的农村常住劳动力资源总量比苏北地区少：
A.21.45%

B. 24.88%
C. 25.45%
D. 56.42%

137. 2007 年该省农村常住劳动力人口男性比女性少（）万人。
A. 78.21
B. 79.05
C. 79.44
D. 79.57

138. 苏南、苏中、苏北三个地区中农村常住劳动力文盲最多的区域占该省农村常住劳动力文盲的：
A. 45.32%
B. 53.64%
C. 62.45%
D. 70.12%

139. 苏南地区 21～40 岁农村常住人口比苏中地区多（）万人。
A. 127.32
B. 152.2
C. 180.02
D. 187.14

140. 根据表格，下列表述正确的是：
A. 农村常住劳动力人口大专以上文化程度最多的是苏南地区
B. 31～40 岁农村劳动力人口在苏南、苏中、苏北三个地区比重为最高
C. 根据该表可以准确得知 10 年后该省农村常住劳动力年龄构成情况
D. 苏南地区的农村常住劳动力人口其中有高中文化程度的人口数量多于苏北地区

全部测验到此结束！

请扫描QQ二维码，备注“公务员考生”加QQ好友，获取曹长远老师精解历年公务员考试申论、行测、面试真题完整解析资料。
精品资料，尽在掌握！
扫描二维码，加QQ好友